ESCUELA DE EDUCACIÓN BÁSICA FISCAL

"ERNESTO VERA CEDEÑO"

Rocafuerte – Manabí - Ecuador

CÓDIGO AMIE: 13H03108

EVALUACIÓN QUIMESTRAL DE RELACIONES LÓGICO MATEMÁTICAS.

1.

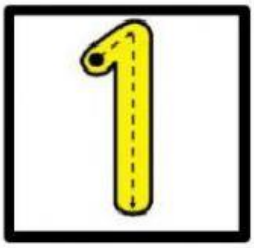

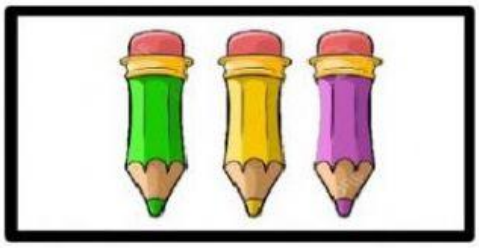

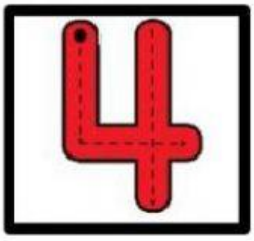

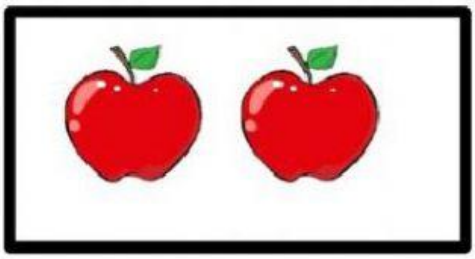

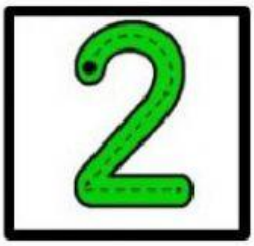

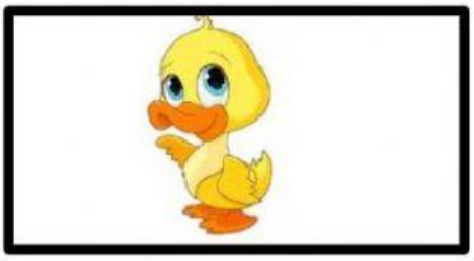

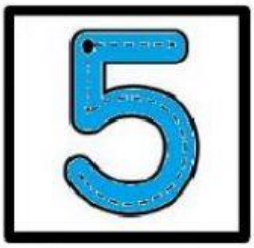

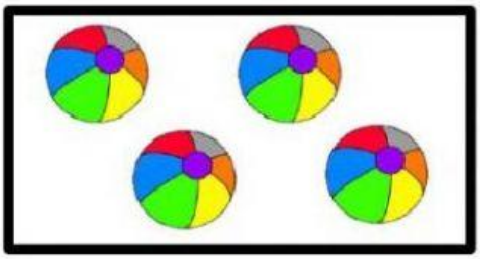

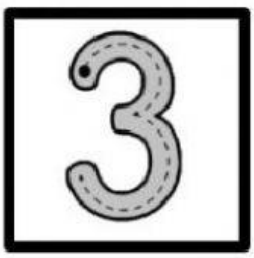

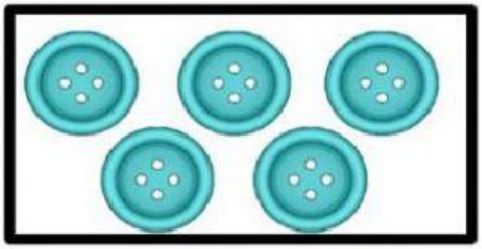

OBSERVA LOS NUMERALES, CUENTA LOS ELEMENTOS Y UNE CON LÍNEAS COMO CORRECTAMENTE.

LIVEWORKSHEETS

2.

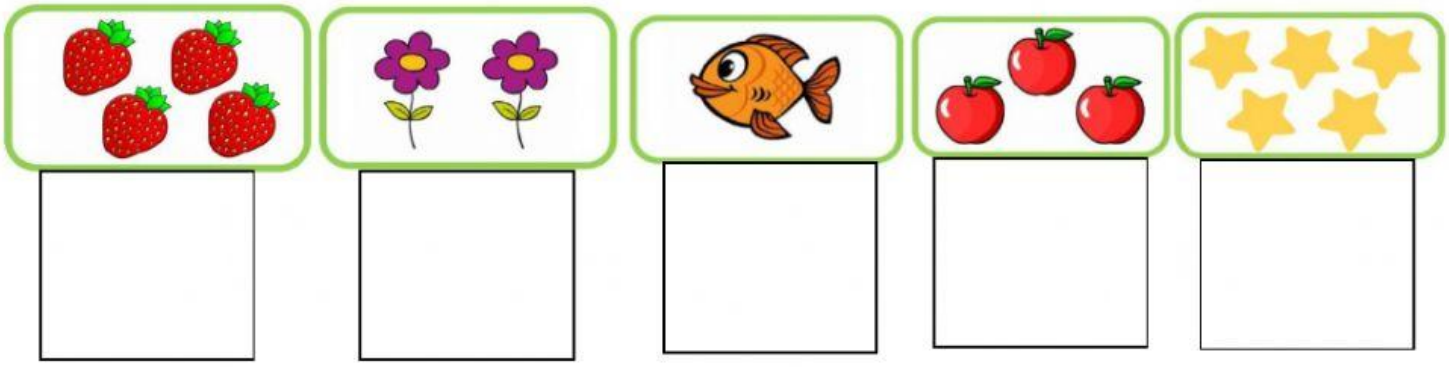

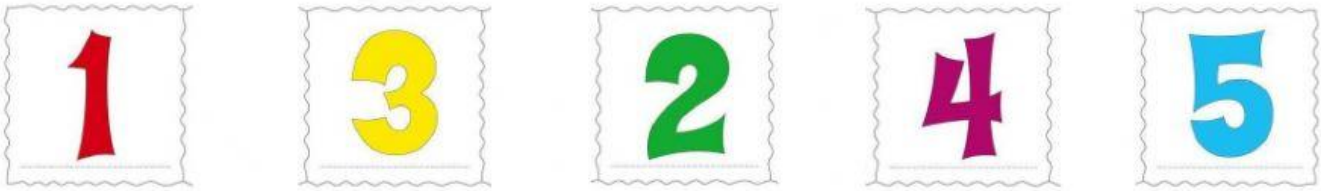

CUENTA LOS ELEMENTOS DE CADA CONJUNTO Y ARRASTRA EL NÚMERO CORRECTO.

3.

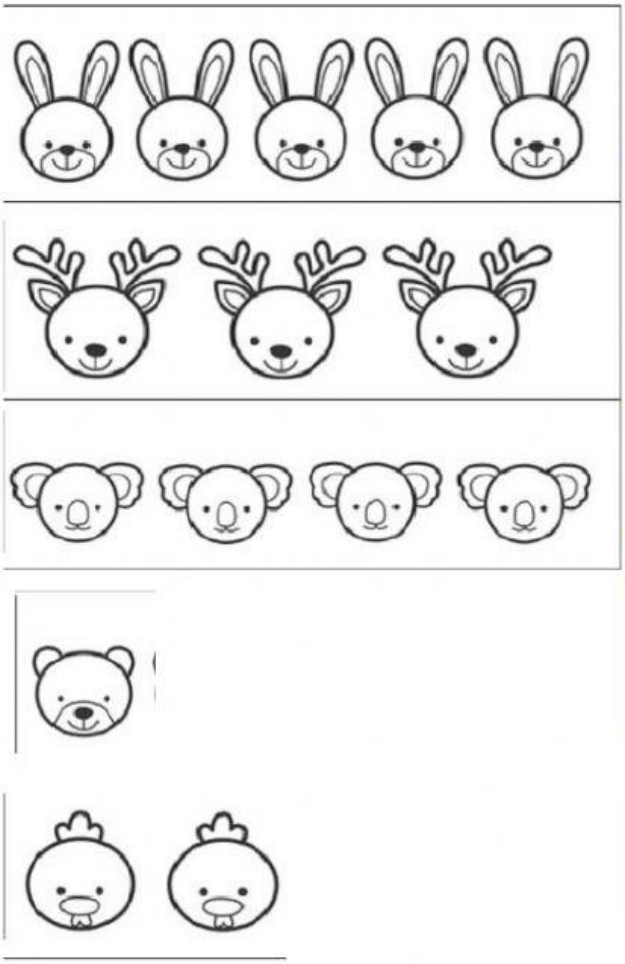

CUENTA CADA FILA DE ANIMALES Y ESCOGE EL NUMERAL CORRESPONDIENTE A CADA CANTIDAD.

1	5	3
3	2	4
2	1	4
5	2	1
4	2	3

LIVEWORKSHEETS