Nome do aluno:_____

DESAFIO 1

JOGOS **CARTA ENIGMÁTICA**

NESTA RETOMADA DO BLOG A MENSAGEM DESTA CARTA FALA DO QUÊ?

A+ 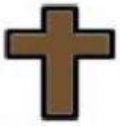 -UZ +EDITE

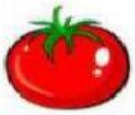 -MATE +DOS

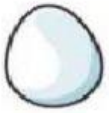 -VO +S

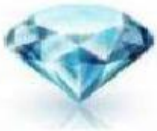 -MANTE +S

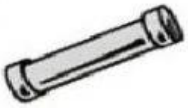 -CA +S

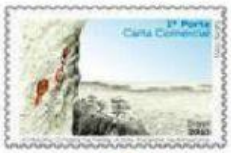 -LO +US

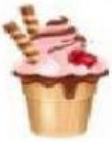 -RVETE +NHOS

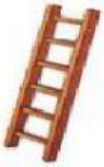 -SCADA

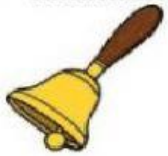 -NO +GA

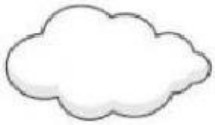 -NUV

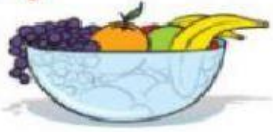 -UTEIRA +ENTE!

DESAFIO 2

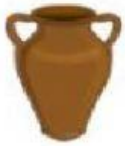 -SO+

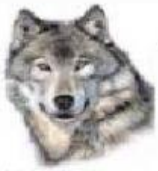 -BO +RIZE

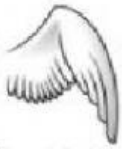 -SA

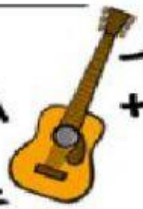 -OLÃO +DA!

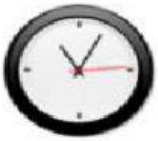 -LÓGIO +VEJA

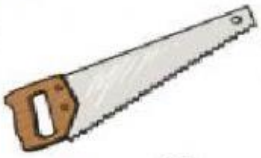 -RROTE +MPRE

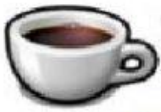 -AFÉ +OMO

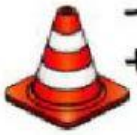 -E +DUZI-LA

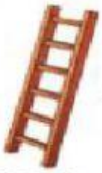 -SCADA

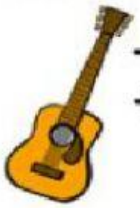 -OLÃO +VA

IN+ 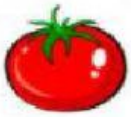 -OMATE +ENSAMENTE!

LIVEWORKSHEETS

DESAFIO 3

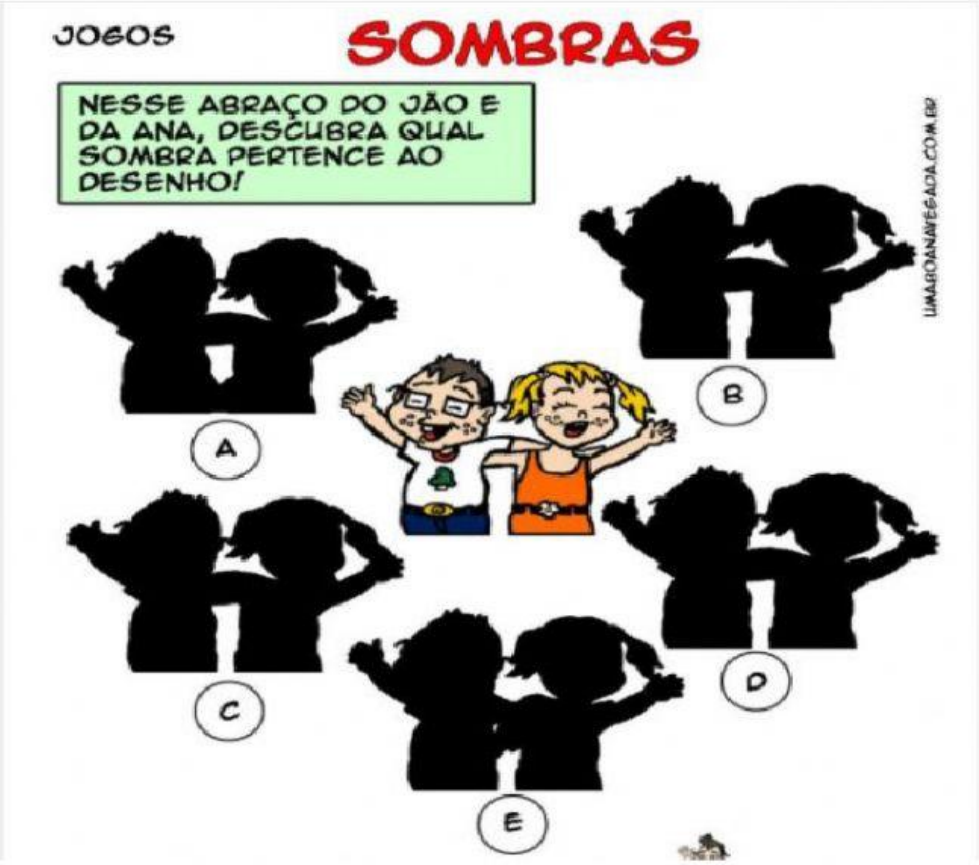

DESAFIO 4

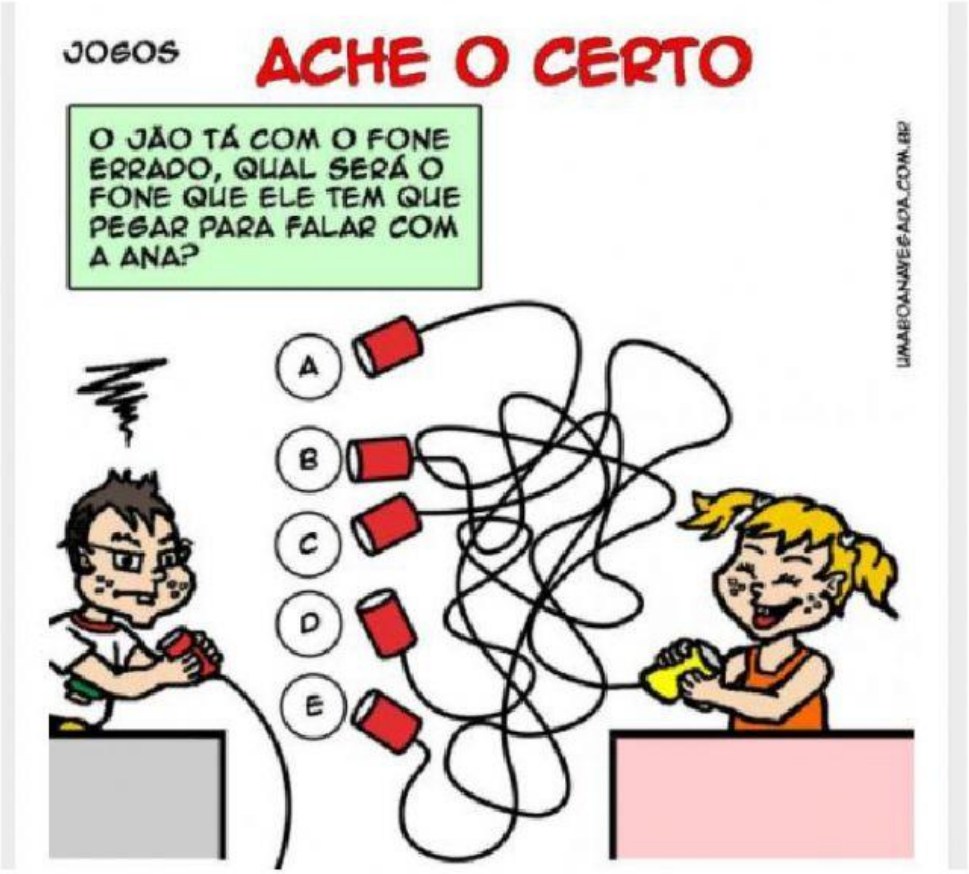

LIVEWORKSHEETS

DESAFIO 5

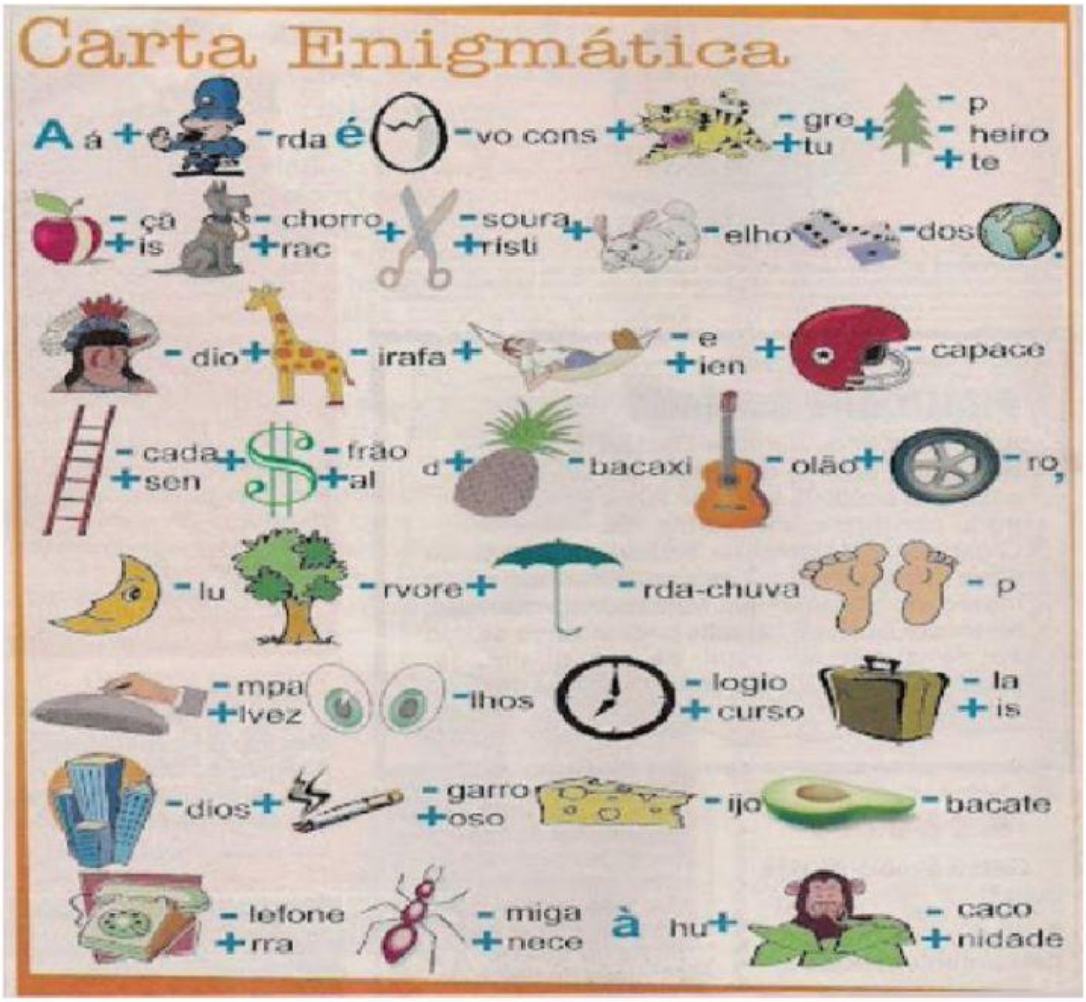

DESAFIO 6

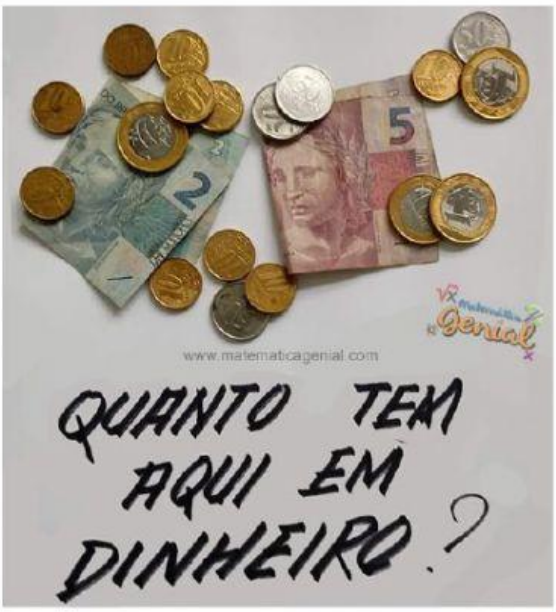

LIVEWORKSHEETS

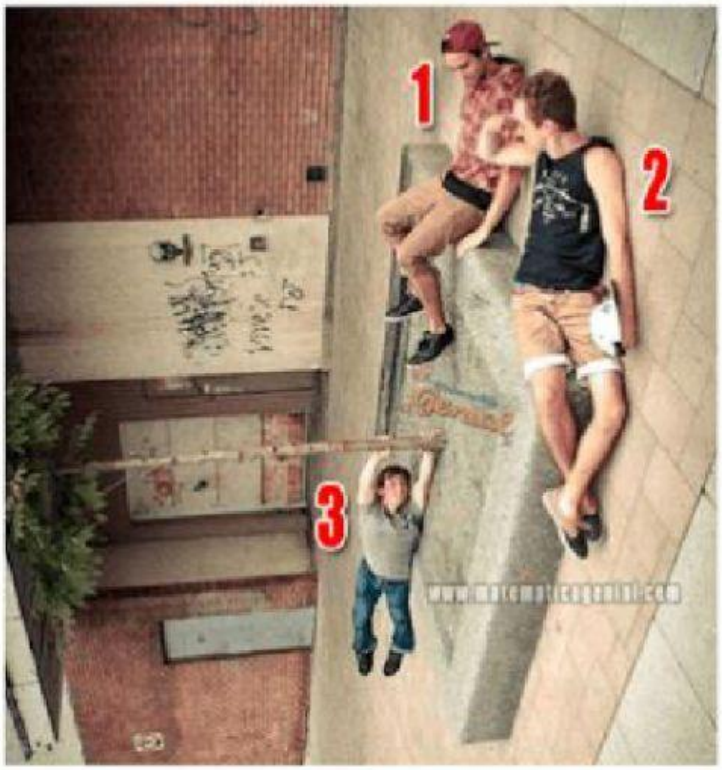

DESAFIO 7

Quem corre mais perigo?

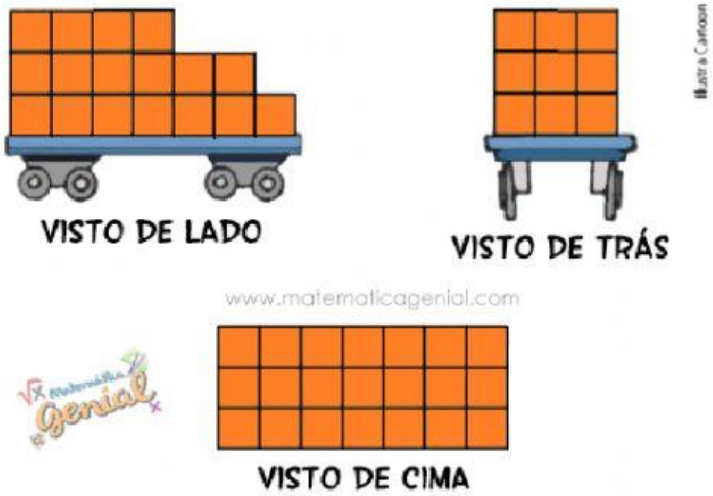

DESAFIO 8

Veja o vagão de trem sob vários pontos de vista:

Qual é o número máximo de caixotes que ele está carregando?

LIVEWORKSHEETS