1.er grado de primaria

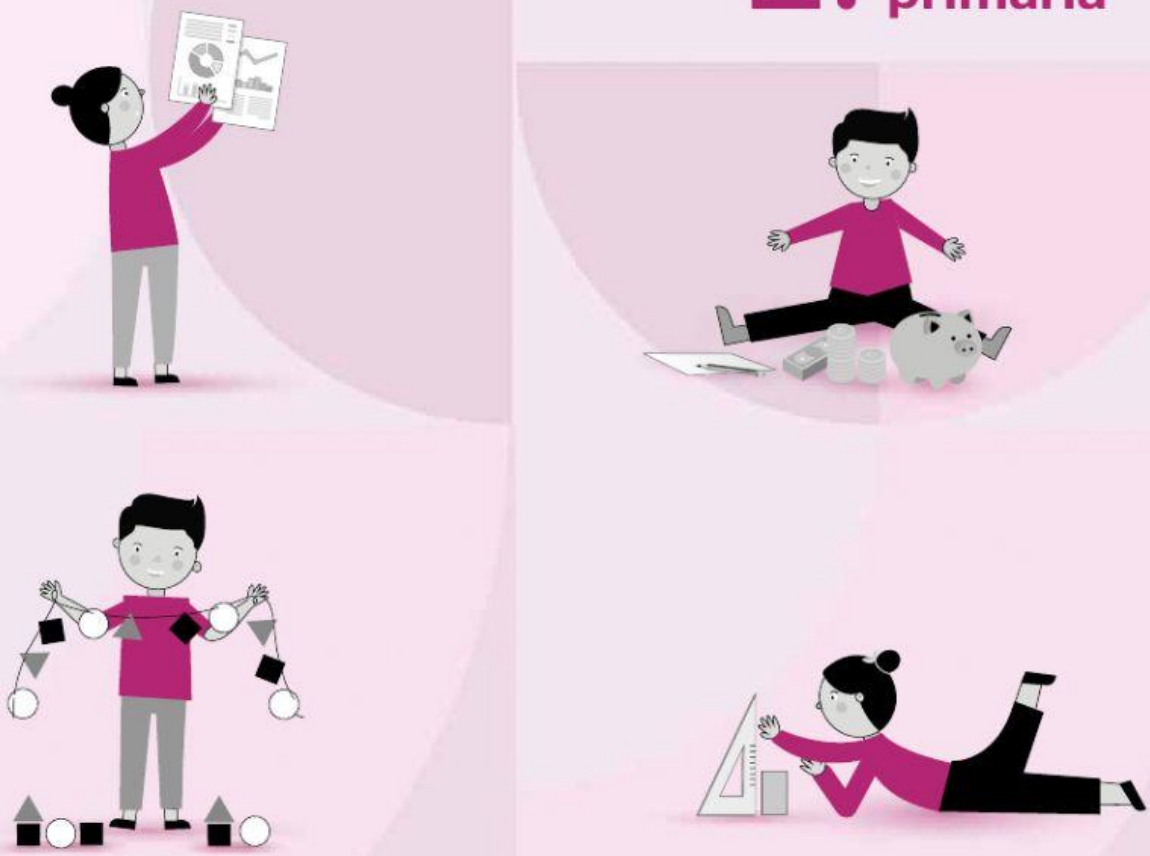

Prueba diagnóstica Matemática

Conozcamos nuestros aprendizajes

Nombres y apellidos:

Sección: **N.° de orden:**

MINISTERIO DE EDUCACIÓN

LIVEWORKSHEETS

LIVEWORKSHEETS

Indicaciones

¿Cómo marcar tus respuestas?

En algunas preguntas, deberás encerrar figuras con una línea.

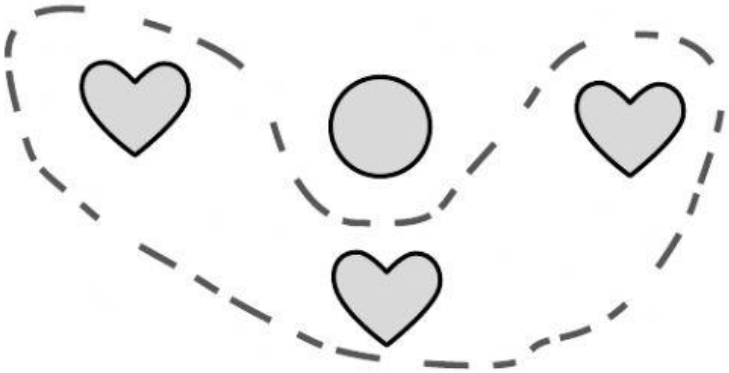

Encierra todos los corazones.

En otras preguntas, deberás marcar con una **X**.

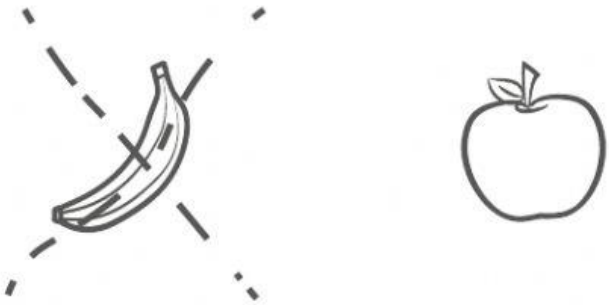

¿Cuál de las frutas es un plátano?

Marca tu respuesta.

LIVEWORKSHEETS

En otras preguntas, deberás unir con una línea.

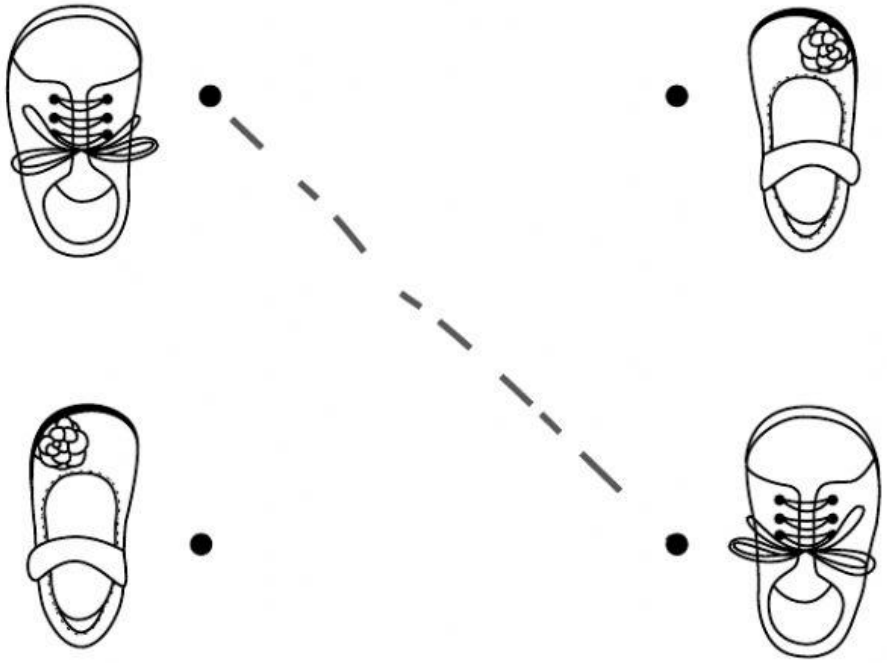

Une cada modelo de zapato con su pareja.

LIVEWORKSHEETS

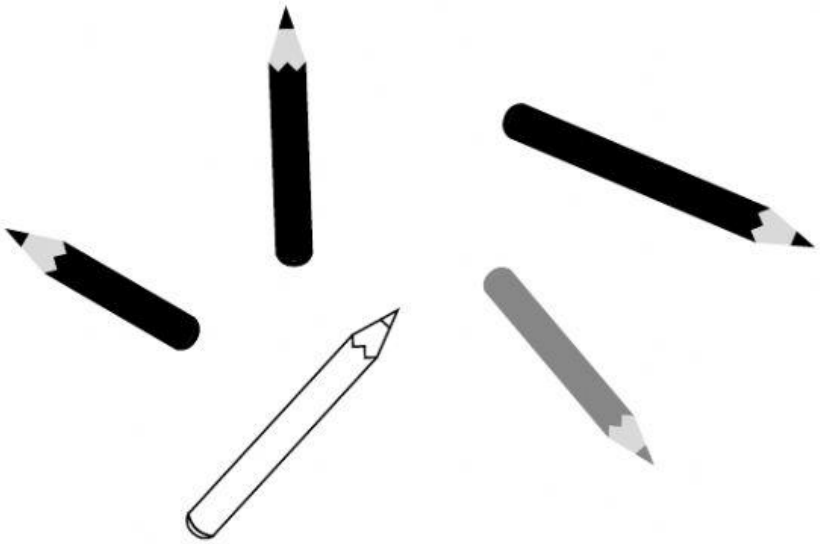

1 Encierra **todos** los lápices que son del **mismo color.**

LIVEWORKSHEETS

2

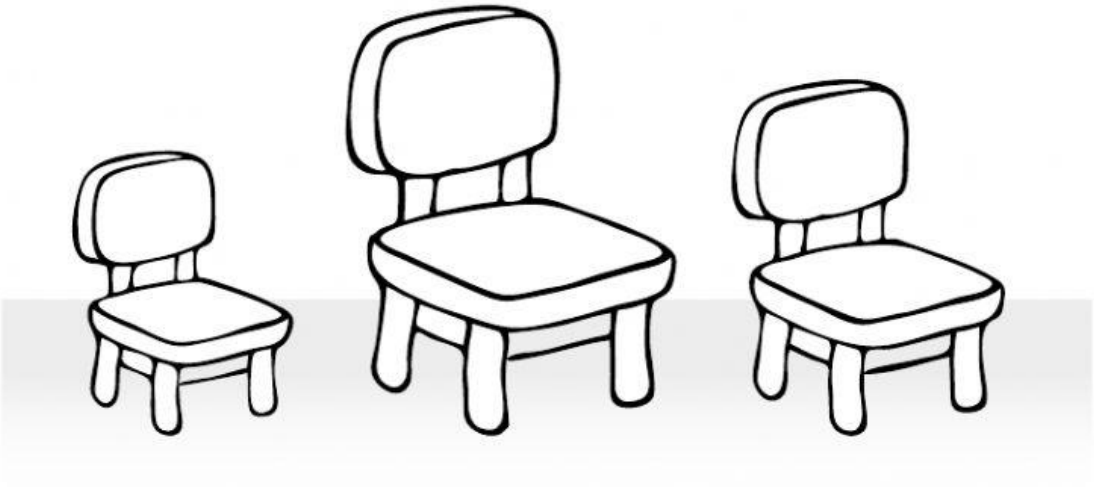

¿Cuál de las sillas es la de tamaño **mediano**?

Marca ✕ tu respuesta.

LIVEWORKSHEETS

3 ¿En cuál de las canastas hay **muchos** panes?

Marca ✕ tu respuesta.

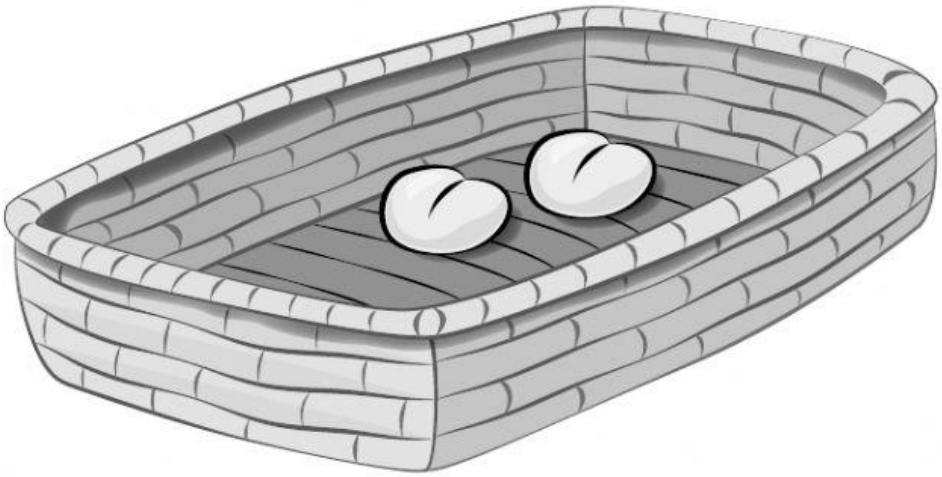

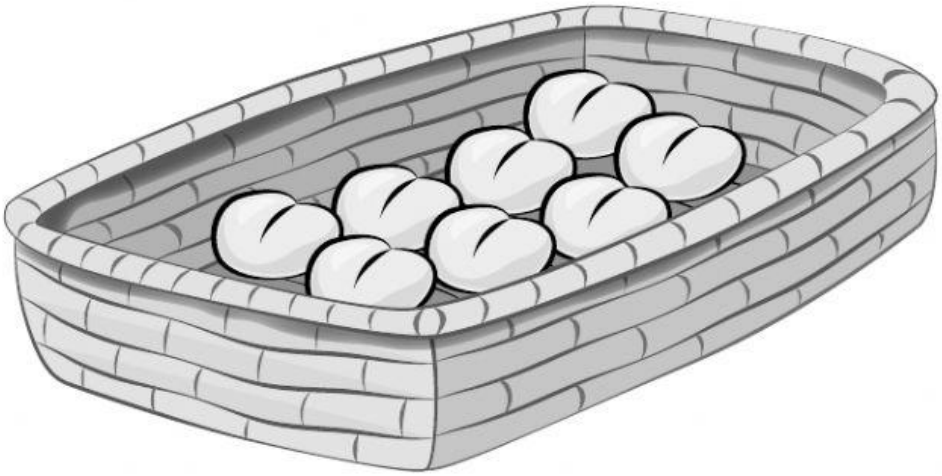

LIVEWORKSHEETS

4

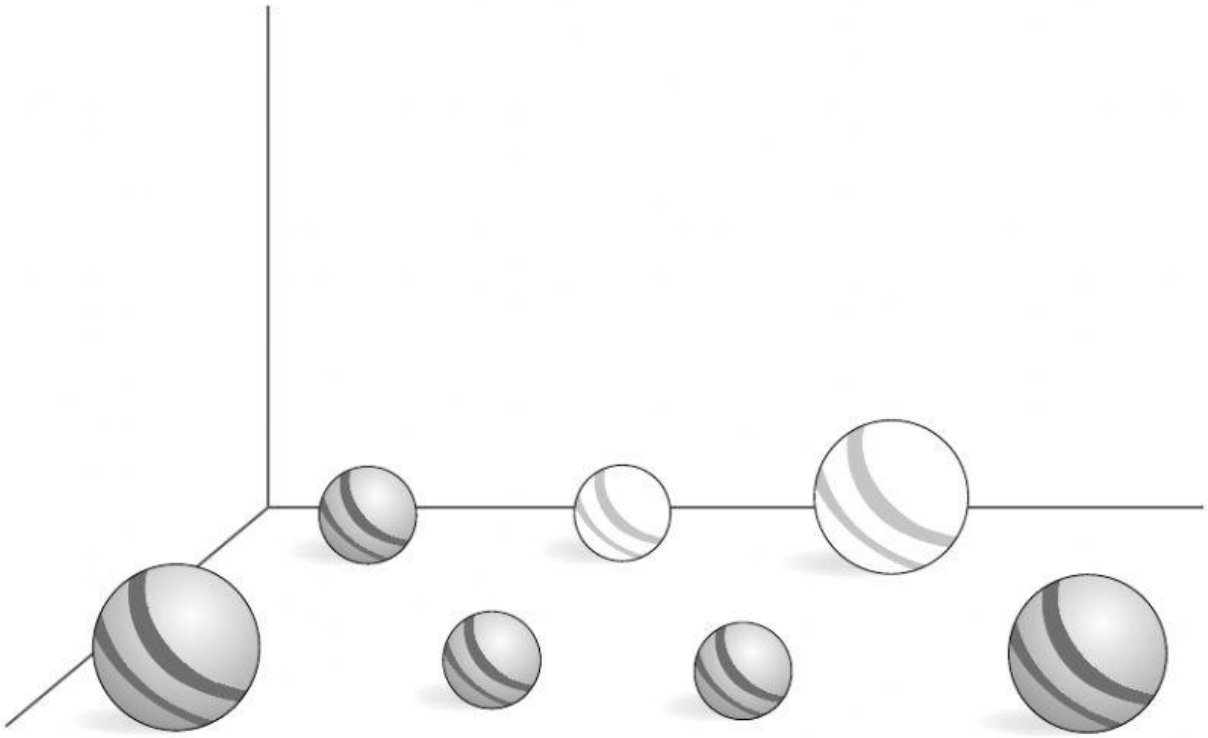

Encierra **todas** las **pelotas pequeñas.**

LIVEWORKSHEETS

5 ¿Cuál grupo de lápices está ordenado del más largo al más corto?

Marca ✕ tu respuesta.

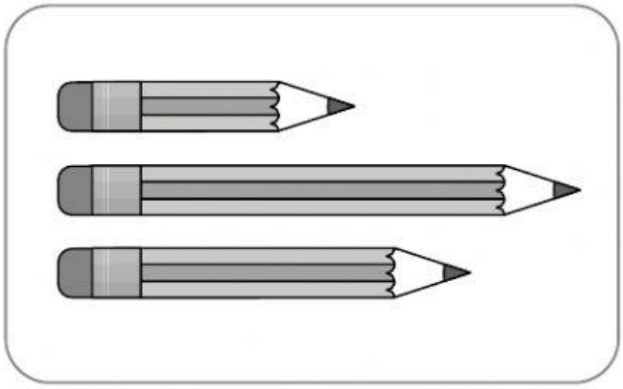

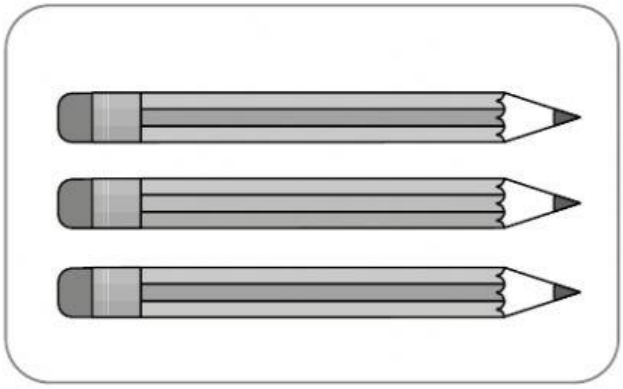

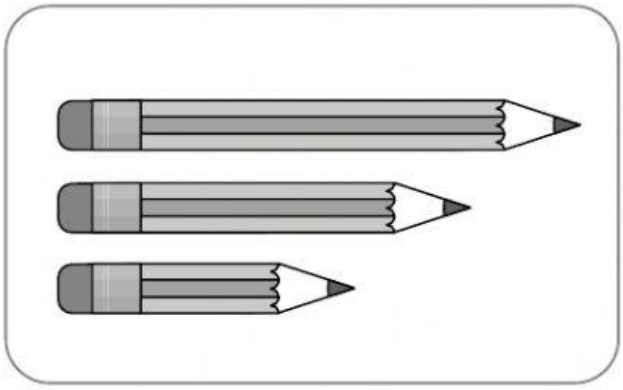

LIVEWORKSHEETS