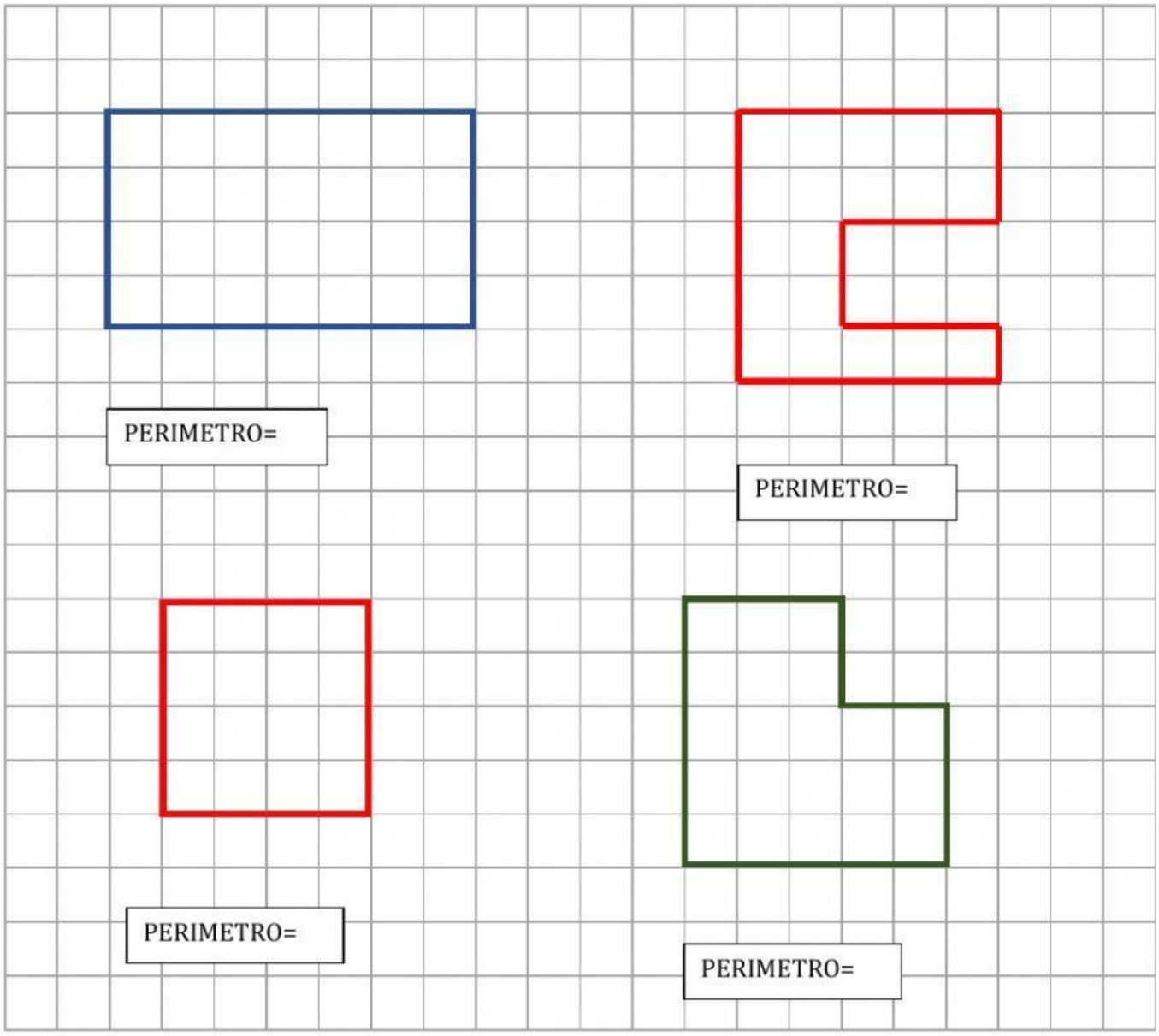

CALCOLA LA MISURA DEI LATI DEI SEGUENTI POLIGONI E INFINE IL PERIMETRO.

CI SONO FIGURE ISOPERIMETRICHE?

QUAL è IL POLIGONO CON IL PERIMETRO MAGGIORE?

QUAL è IL POLIGONO CON IL PERIMETRO MINORE?

LIVEWORKSHEETS