05/07/2021 – 1º ANO - GRUPO 100% ON LINE – 2º BIMESTRE

VERIFICAÇÃO DE APRENDIZAGEM

Conteúdos: Sequência numérica até 20; Relacionar números às suas respectivas quantidades; Antecessor e Sucessor; Adições e subtrações simples através de ilustrações; Números por extenso até 10; Noções de lateralidade (direita e esquerda).

1-

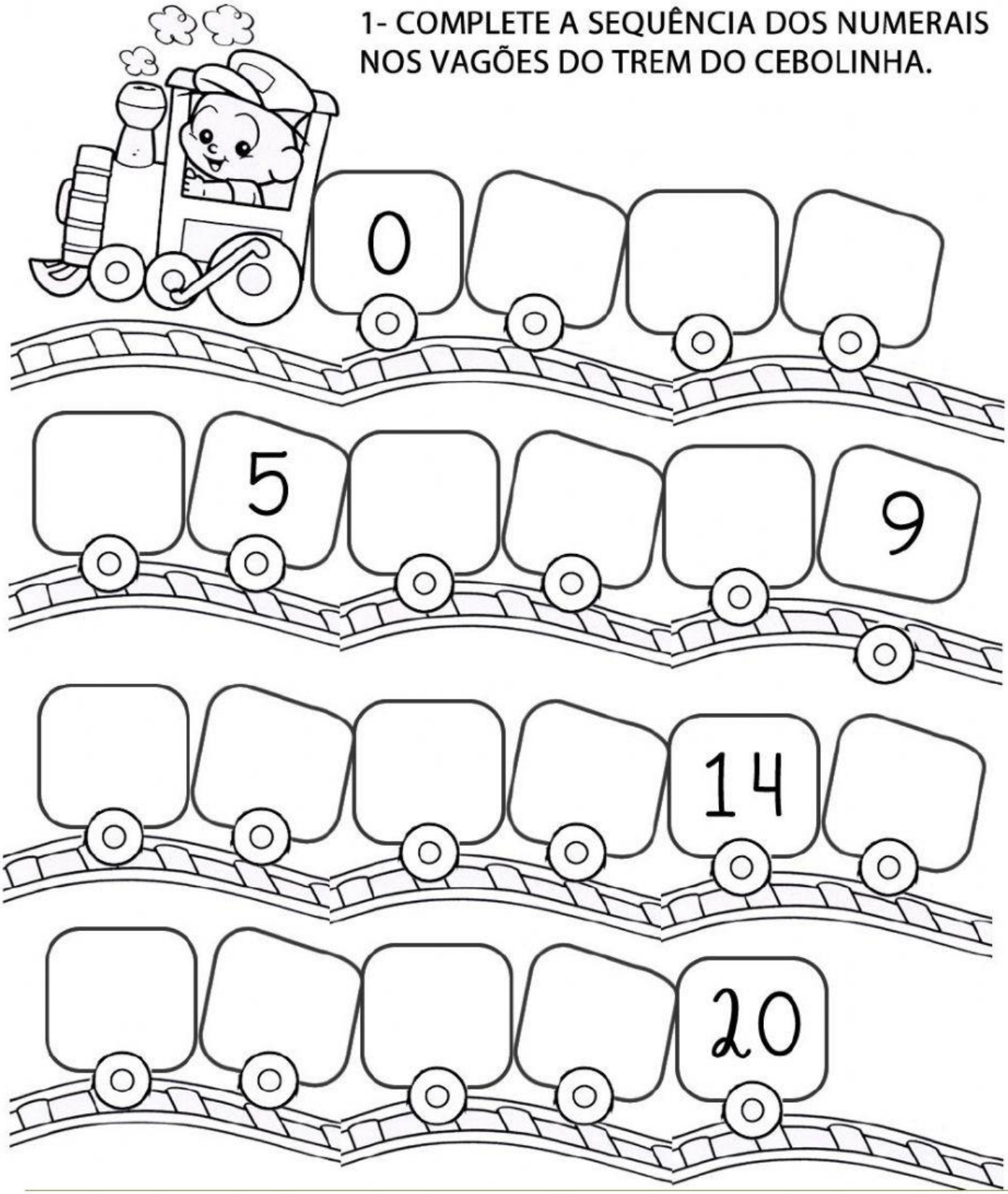

COMPLETE A SEQUÊNCIA DOS NUMERAIS NOS VAGÕES DO TREM DO CEBOLINHA.

LIVEWORKSHEETS

2 –

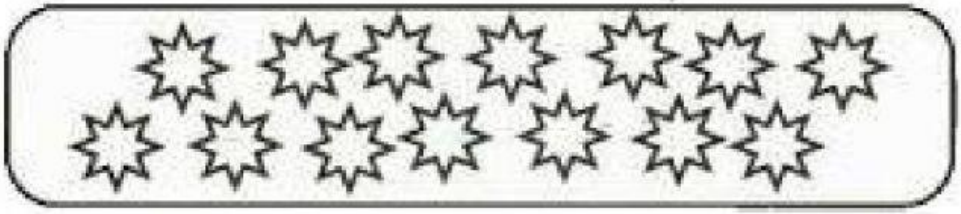

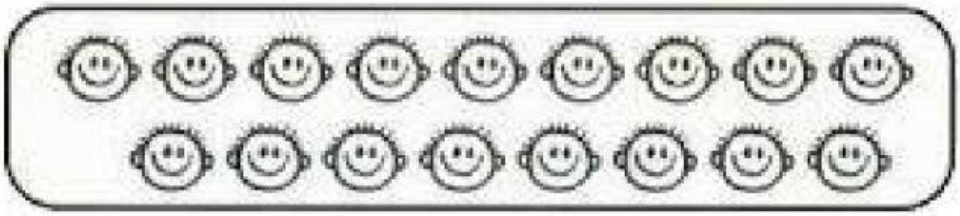

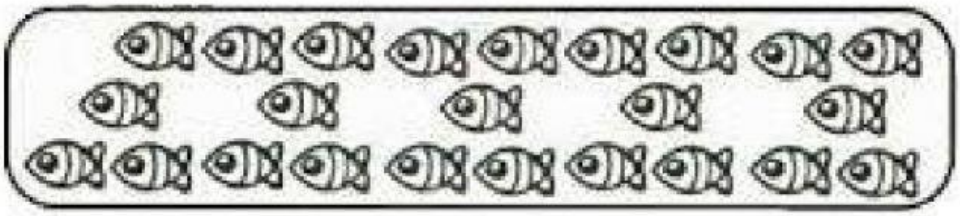

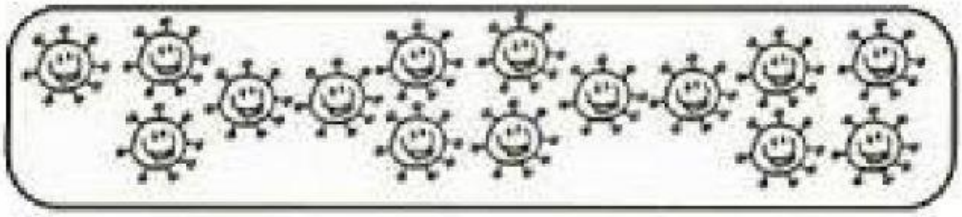

CONTE AS FIGURAS E ANOTE O NÚMERO QUE REPRESETA A QUANTIDADE DE CADA CONJUNTO. (1,0)

3-

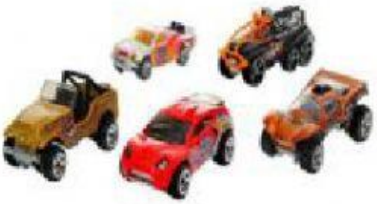

RESOLVA AS SUBTRAÇÕES. (1,5)

5 - 2 =

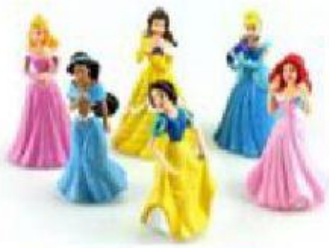

6 - 1 =

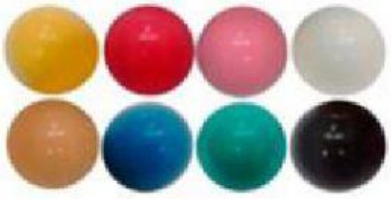

8 - 4 =

LIVEWORKSHEETS

4- OBSERVE OS DOMINÓS E DEPOIS COMPLETE AS ADIÇÕES. (2,0)

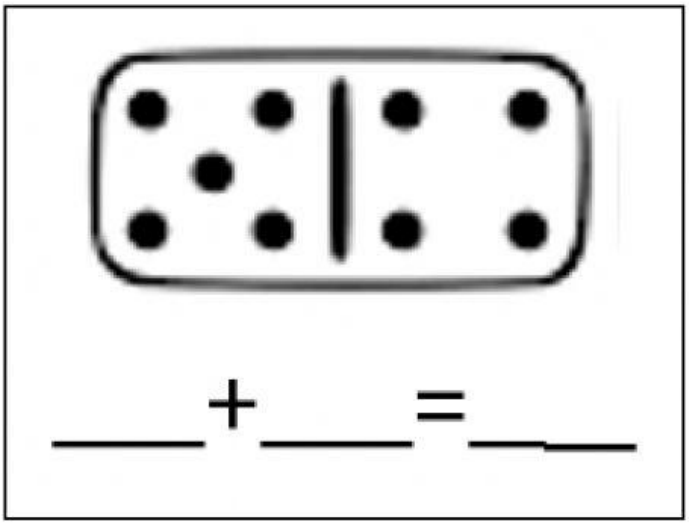

____+____=____

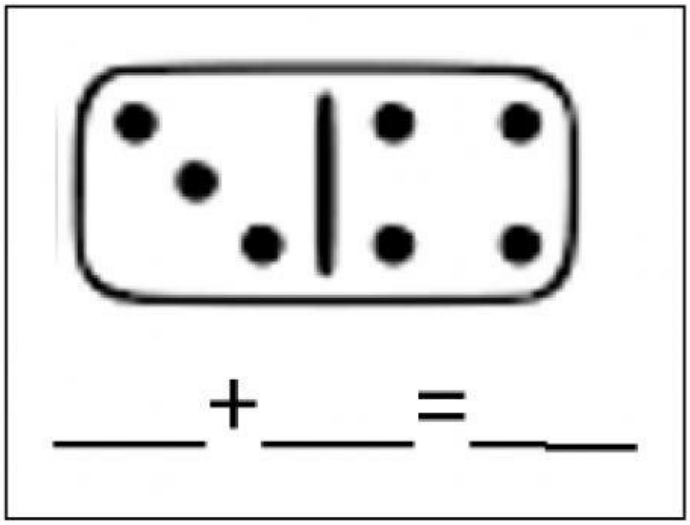

____+____=____

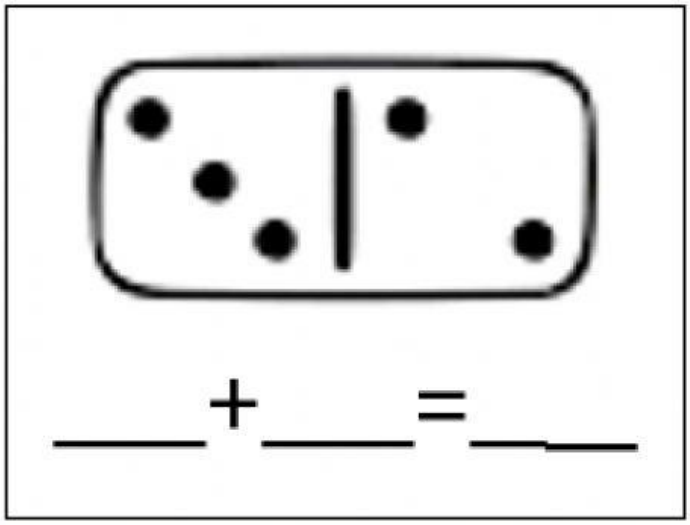

____+____=____

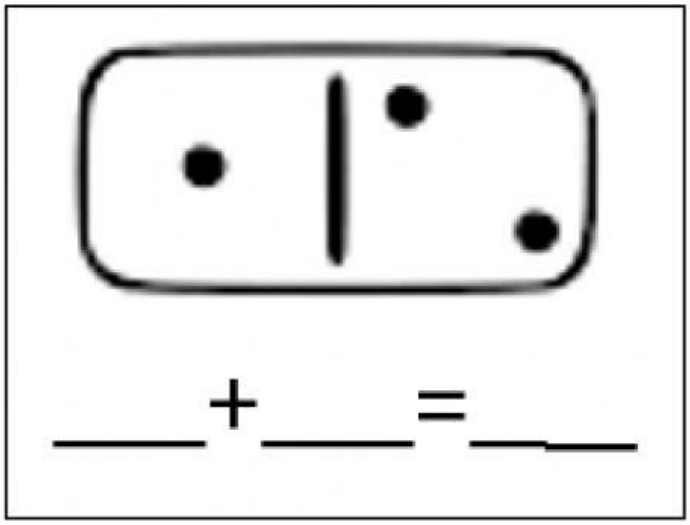

____+____=____

5- LIGUE OS ALGARISMOS AOS SEUS NOMES. (1,5)

5
6
7
8

CINCO
SEIS
SETE
OITO

LIVEWORKSHEETS

6-

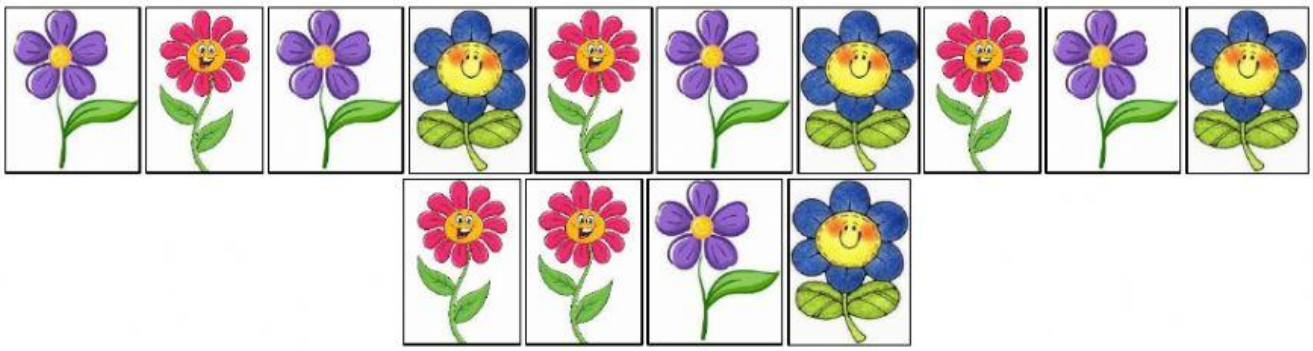

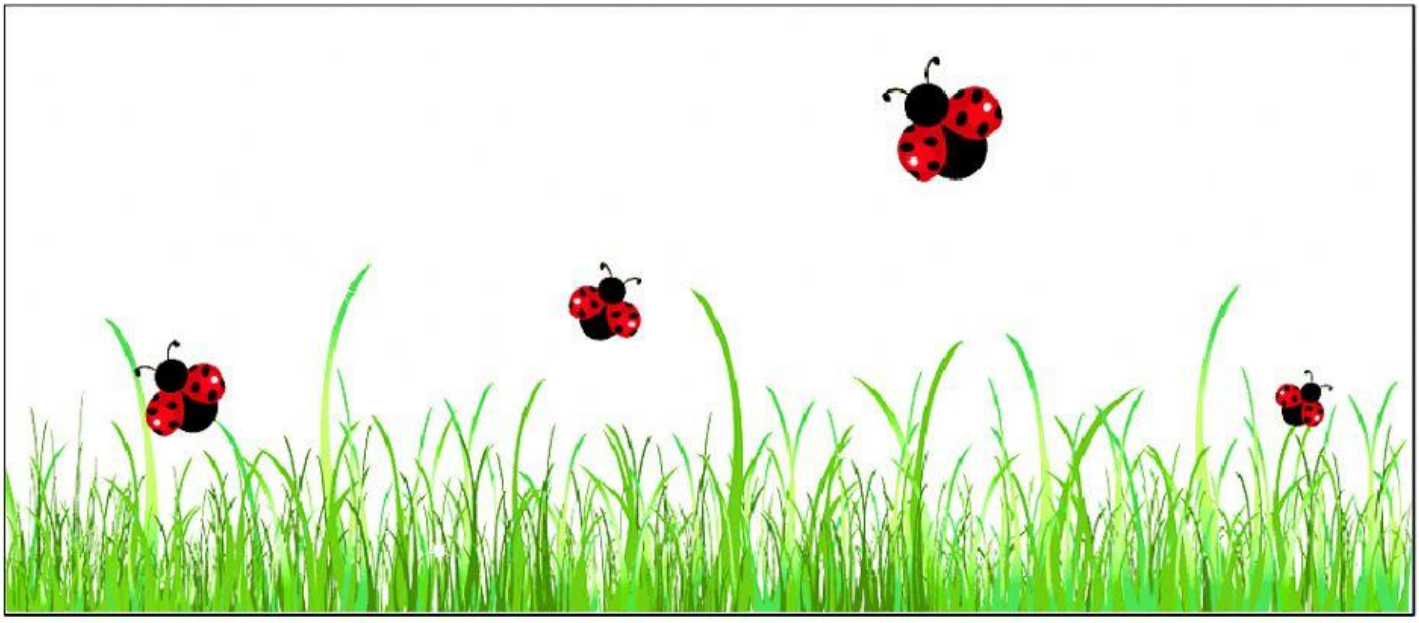

ARRASTE APENAS 10 (DEZ) FLORES PARA O JARDIM DAS JOANINHAS. (1,0)

7- MARQUE COM UM X A CRIANÇA QUE ESCREVE COM A MÃO ESQUERDA NO QUADRO. (1,0)

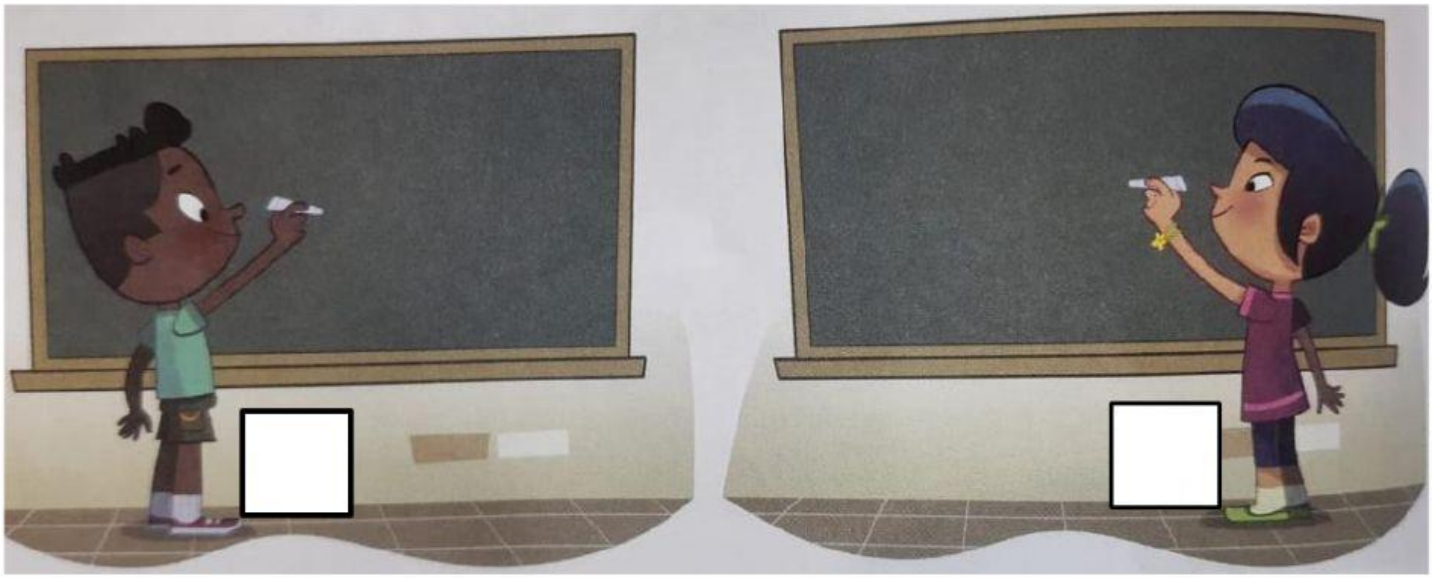

Boa prova!

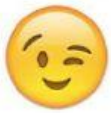

- Atividades elaboradas pelas professoras dos 1º anos da Escola Isolada Matilde Niehues Philippi.

- Imagens retiradas da Internet.

LIVEWORKSHEETS