NAMA : _____ TAHUN : _____

A. Namakan pergerakan lokomotor di bawah berdasarkan jawapan yang diberi.

melompat	melonjak	berskip
berjalan	mencongklang	berlari

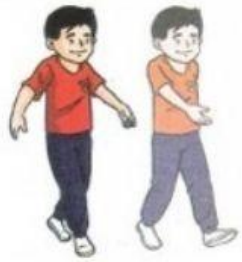	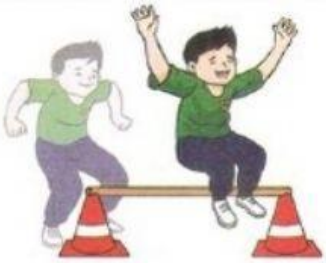	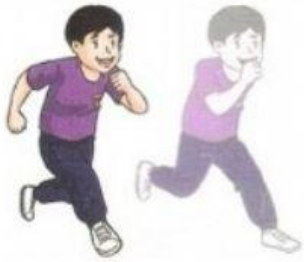
1.	2.	3.
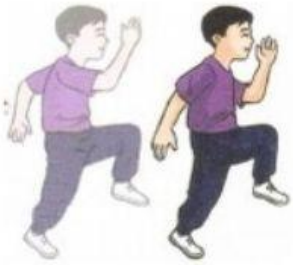	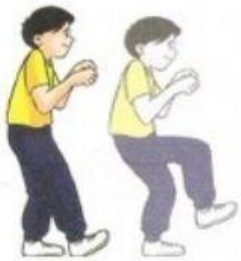	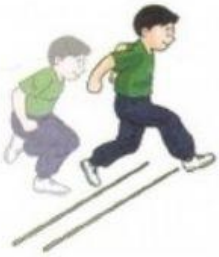
4.	5.	6.

B. Namakan pergerakan bukan lokomotor di bawah berdasarkan jawapan yang diberi.

memusing	membongkok	menarik

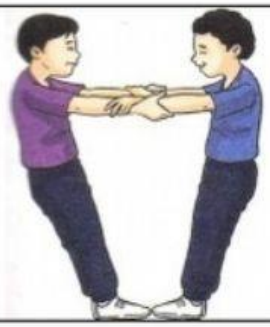	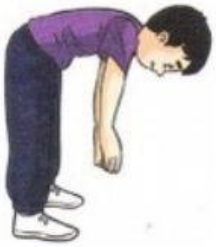	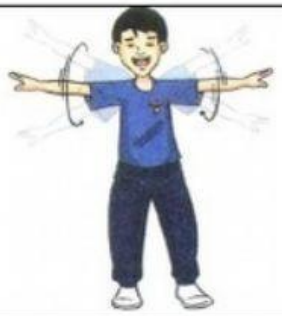
7.	8.	9.

LIVEWORKSHEETS